Aftrekken tot 1000 met ontlenen

1

Los op. Schat eerst (met afgeronde getallen).
Vergelijk achteraf je oplossing met je schatting.

Ik schat:

Bv.: ongeveer 170			
D	H	T	E
	2	10	14
	3	1	4
–	1	4	7
	1	6	7

Bv.: ongeveer 280			
D	H	T	E
	4	16	10
	5	7	0
–	2	9	3
	2	7	7

Bv.: ruim 600			
D	H	T	E
	6	9	10
	7	0	0
–		8	6
	6	1	4

Mijn schatting is

❏ goed. ❏ niet goed.

❏ goed. ❏ niet goed.

❏ goed. ❏ niet goed.

Ik schat:

Bv.: tussen 160 en 170			
D	H	T	E
	3	9	13
	4	0	3
–	2	3	7
	1	6	6

Bv.: ongeveer 450			
D	H	T	E
	5	12	15
	6	3	5
–	1	8	6
	4	4	9

Bv.: ruim 800			
D	H	T	E
0	9	9	10
1	0	0	0
–	1	9	3
	8	0	7

Mijn schatting is

❏ goed. ❏ niet goed.

❏ goed. ❏ niet goed.

❏ goed. ❏ niet goed.

2

Schat eerst. Schik dan de bewerking netjes in het rooster.
Los op en vergelijk je oplossing en je schatting.

Ik schat:

725 – 587 =

Bv.: ongeveer 140			
D	H	T	E
	6	11	15
	7	2	5
–	5	8	7
	1	3	8

500 – 213 =

Bv.: bijna 300			
D	H	T	E
	4	9	10
	5	0	0
–	2	1	3
	2	8	7

640 – 368 =

Bv.: tussen 270 en 280			
D	H	T	E
	5	13	10
	6	4	0
–	3	6	8
	2	7	2

Mijn schatting is

❏ goed. ❏ niet goed.

❏ goed. ❏ niet goed.

❏ goed. ❏ niet goed.

Datum _____

Oplossingen 50

3

Schik de bewerking netjes in het rooster en los op.

816 – 89 =

	7	10	16
	8	1	6
		8	9
–	7	2	7

400 – 257 =

	3	9	10
	4	0	0
	2	5	7
–	1	4	3

762 – 294 =

	6	15	12
	7	6	2
	2	9	4
–	4	6	8

910 – 463 =

	8	10	10
	9	1	0
	4	6	3
–	4	4	7

946 – 879 =

	8	13	16
	9	4	6
	8	7	9
–		6	7

705 – 286 =

	6	9	15
	7	0	5
	2	8	6
–	4	1	9

800 – 318 =

	7	9	10
	8	0	0
	3	1	8
–	4	8	2

1000 – 514 =

0	9	9	10
1	0	0	0
	5	1	4
–	4	8	6

4

Lees en noteer de oefening in het rooster.
Schat en los de oefening op.
Vergelijk je oplossing met je schatting.

a Trek 347 af van 805.
b Verminder 700 met 261.
c Het aftrektal is 1000 en de aftrekker is 392. Zoek het verschil.
d Bereken het verschil van 906 en 638.

Bv.: ongeveer 450

	7	9	15
	8	0	5
	3	4	7
–	4	5	8

Bv.: bijna 440

	6	9	10
	7	0	0
	2	6	1
–	4	3	9

Bv.: ruim 600

0	9	9	10
1	0	0	0
	3	9	2
–	6	0	8

Bv.: bijna 270

	8	9	16
	9	0	6
	6	3	8
–	2	6	8

Mijn schatting is

_____. _____. _____. _____.